Flächenberechnung bei Rechtecken

Berechne den Flächeninhalt der Rechtecke:

1.

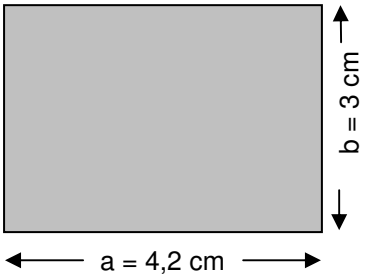

Rechteck:

2.

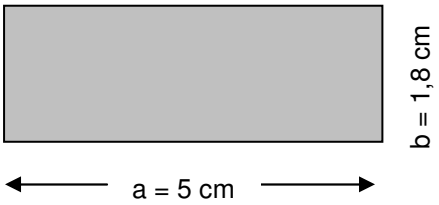

Rechteck

3.

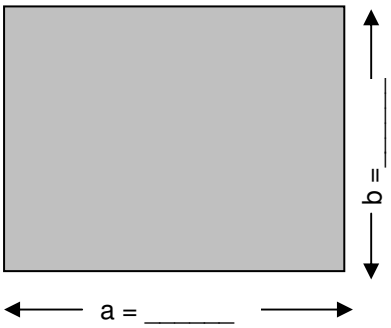

Rechteck: Hier musst du die Seitenlängen selbst abmessen.

4.

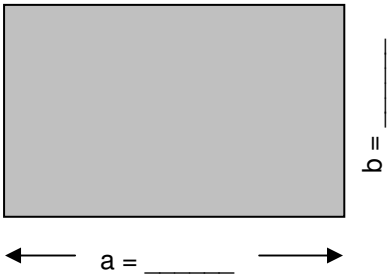

Rechteck:

Hier kannst du kontrollieren, ob deine 4 Lösungen dabei sind: A = 12,6 cm^2, A = 15,75 cm^2, A = 12,6 cm^2, A = 13,8 cm^2, A = 9 cm^2